Document 1

Écris sous chaque illustration de quel outil il s'agit:
une carte, une photographie, un tableau, un graphique, un schéma, un texte, un plan

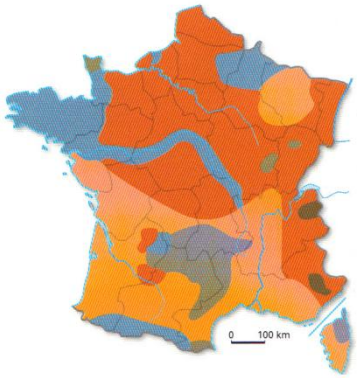

	Laissac	Rodez	Toulouse
Médecin	X	X	X
Collège	X	X	X
Banque	X	X	X
Hôpital		X	X
Lycée		X	X
Hypermarché		X	X
Cinéma		X	X
Bus		X	X
Tribunal		X	X
Aéroport international			X
Métro			X
Université			X

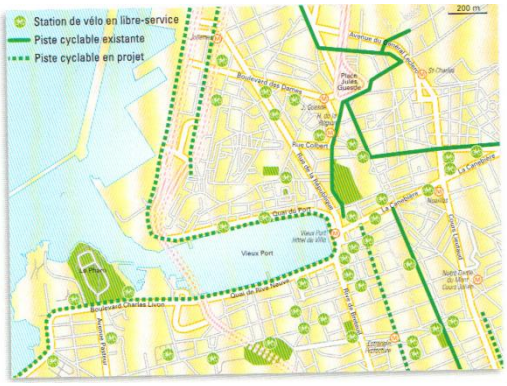

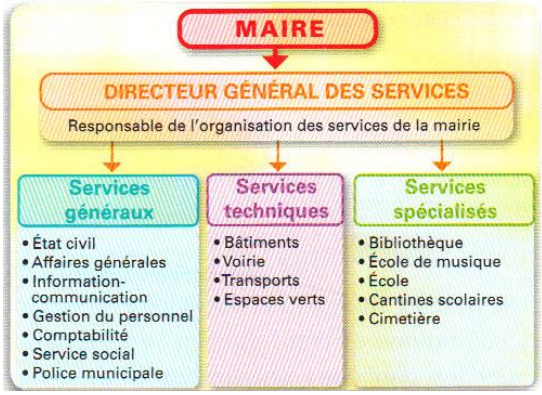

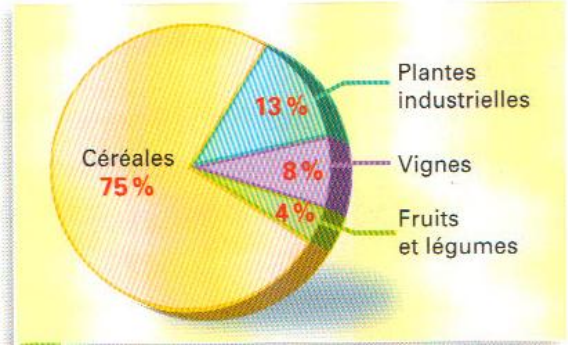

Ce que fait le géographe

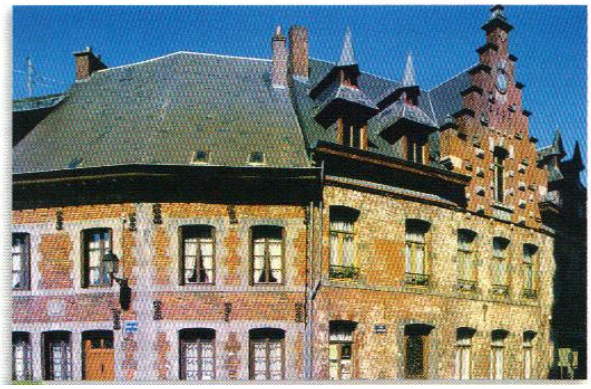

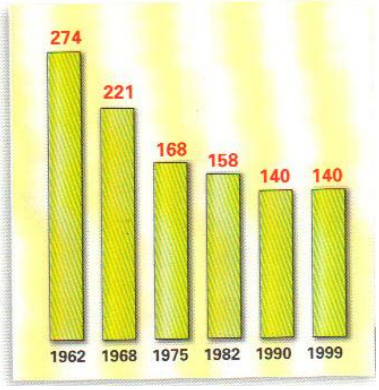

Le géographe va sur le terrain, observe et récolte des informations. Il étudie, rassemble et compare des documents. C'est un scientifique qui utilise beaucoup les calculs. Le géographe dispose d'une réalité qu'il peut voir ou mesurer.

http://cenicienta.eklablog.com

Document 2

Observe ce document et trouve tous les éléments indispensables pour lire une carte:

……

……

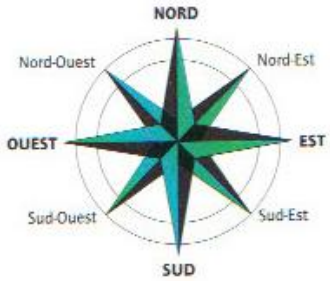

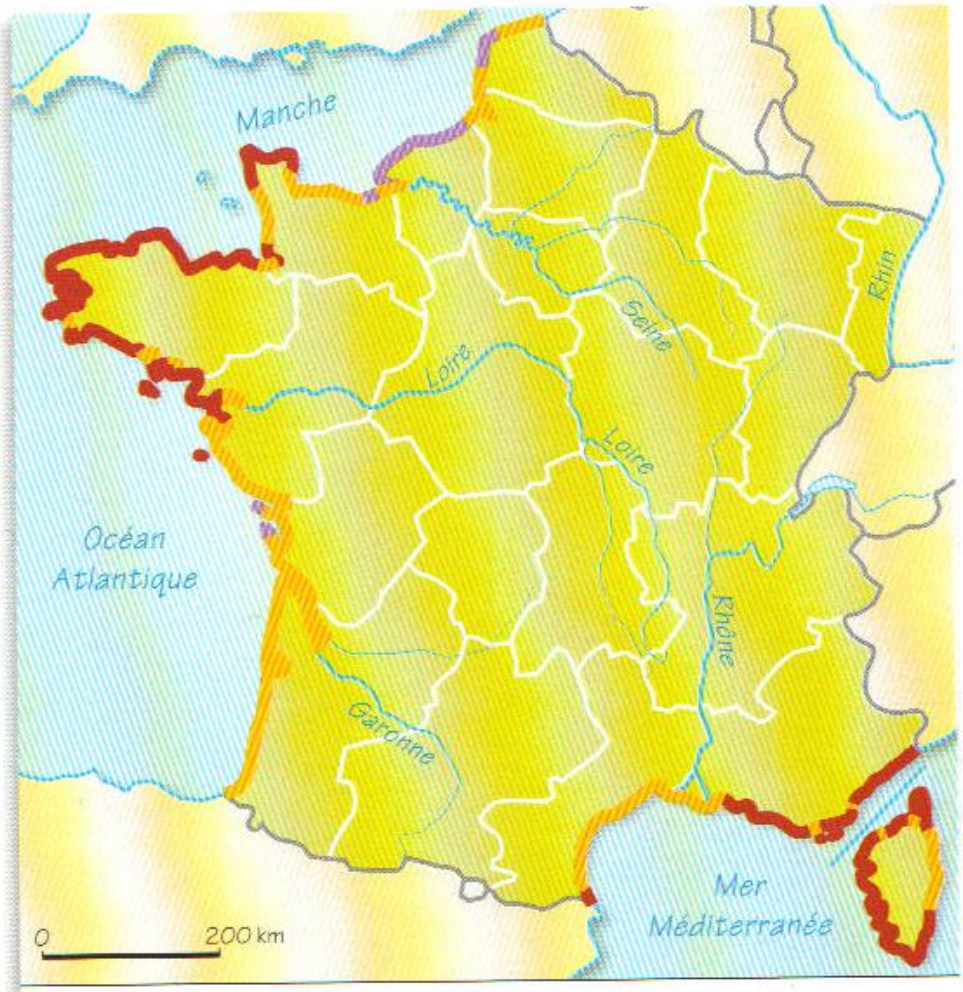

Côtes rocheuses et découpées
Côtes où dominent les falaises
Côtes basses sablonneuses ou à dunes

4 Carte de France des littoraux

http://cenicienta.eklablog.com

Carte de France des littoraux

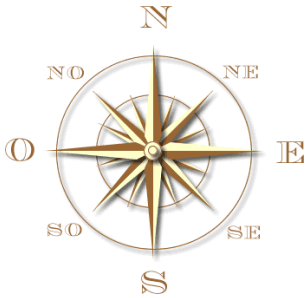

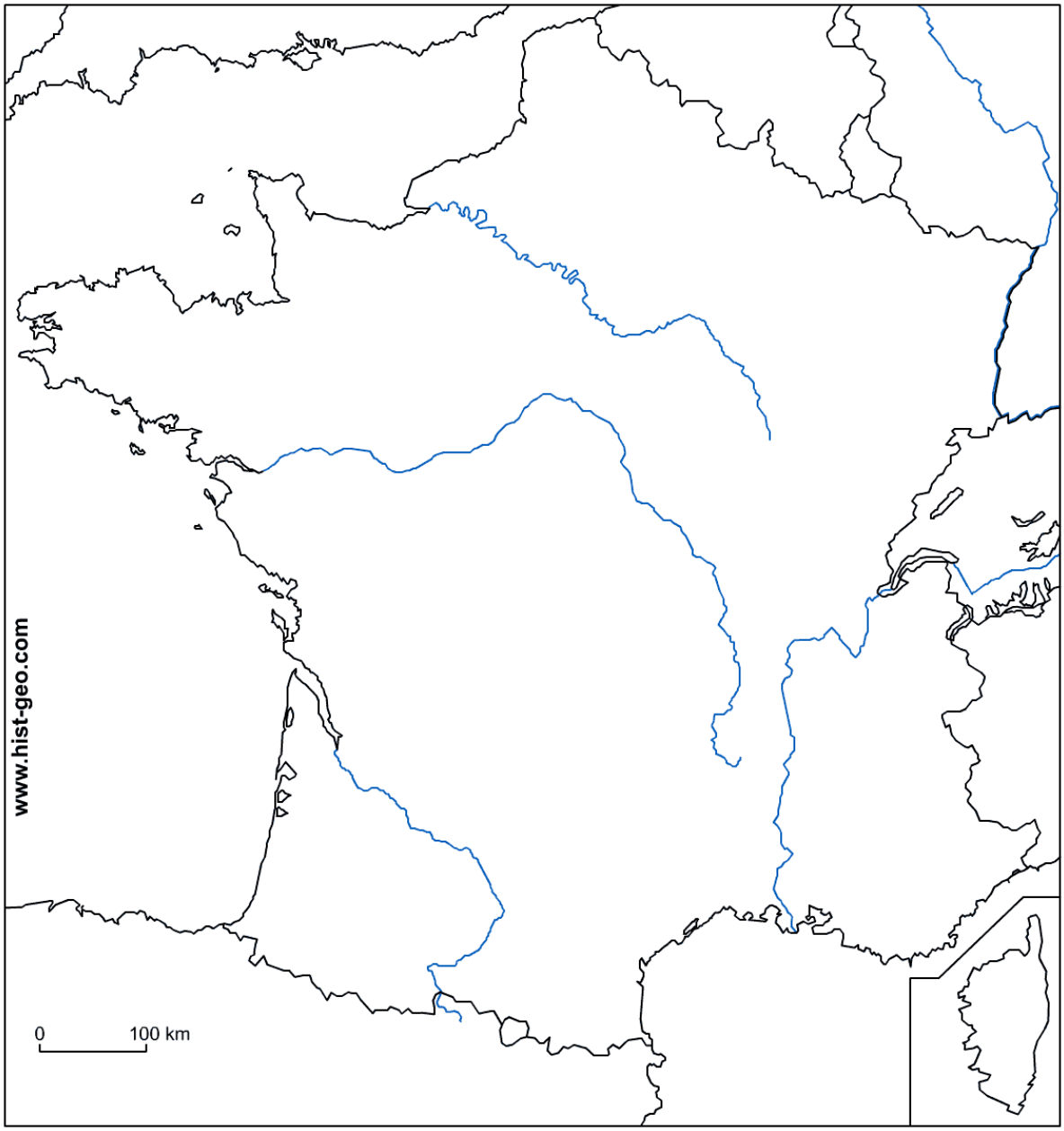

http://cenicienta.eklablog.com

Côtes rocheuses et découpées
Côtes où dominent les falaises
Côtes basses sablonneuses ou à dunes